MATERIALES EDUCATIVOS

MATEMÁTICA

FLUIDEZ NUMÉRICA

Fichas de Actividades

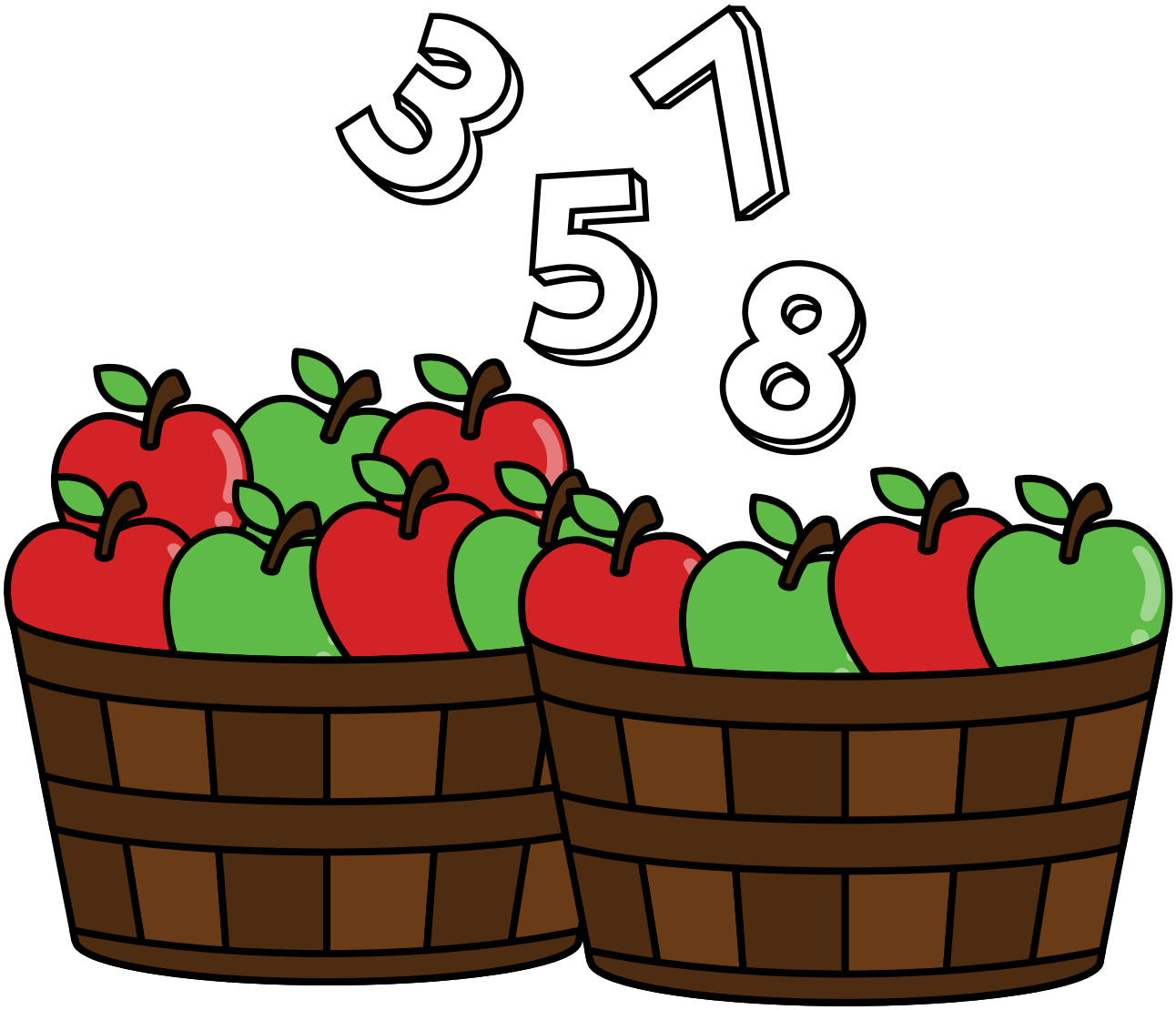

Nombre: _____

https://materialeseducativos.net/

¿Cuántas en cada uno?

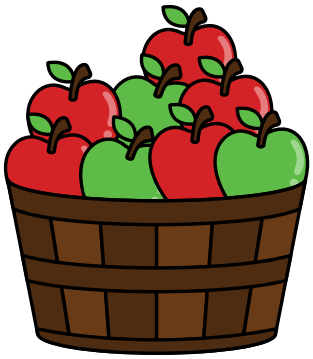

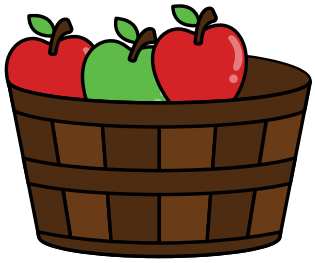

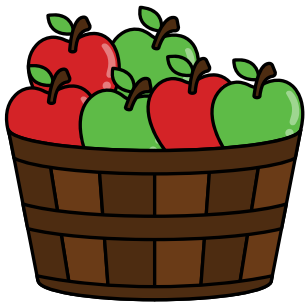

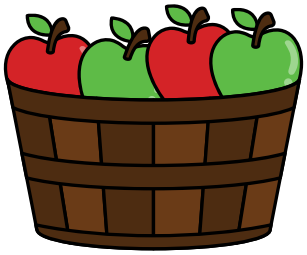

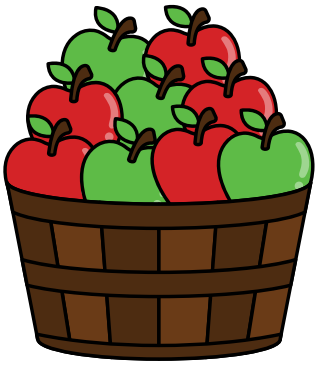

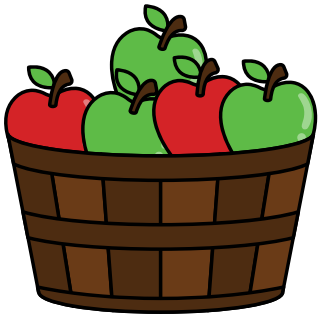

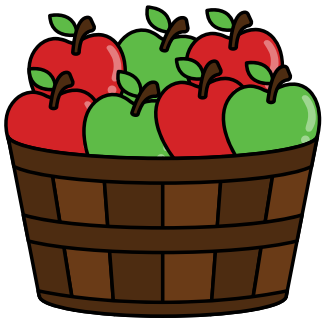

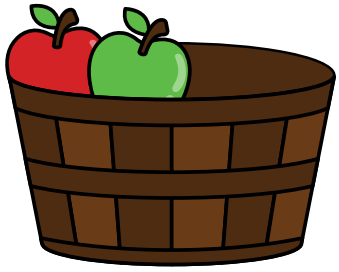

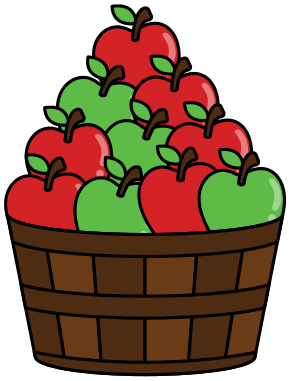

Cuente la cantidad de manzanas que ve en cada canasta, luego escriba el número en la línea.

¿Cuántas en cada uno?

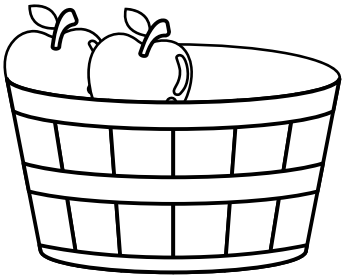

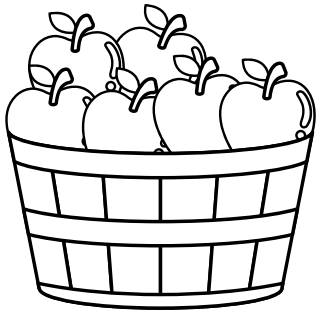

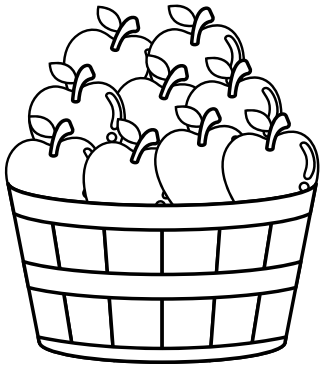

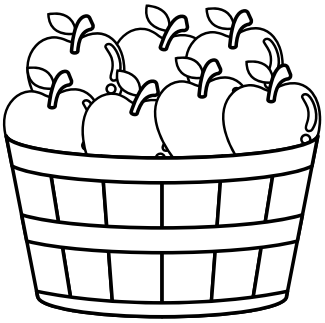

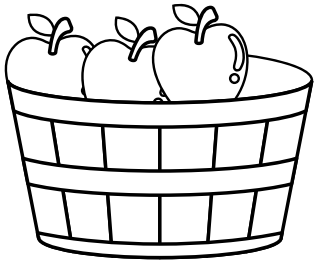

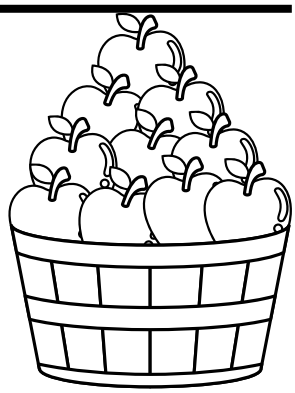

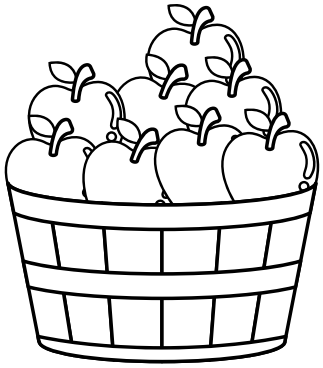

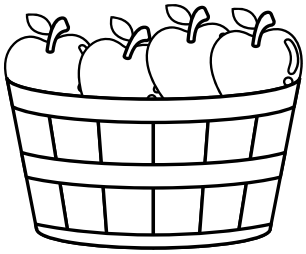

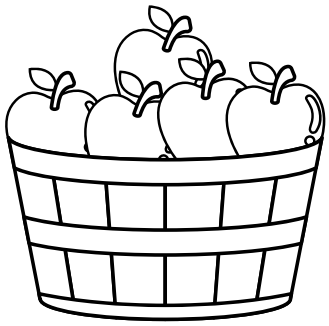

Colorea la cantidad de manzanas que ves en cada canasta y luego escribe el número en la línea.

Recogiendo Manzanas

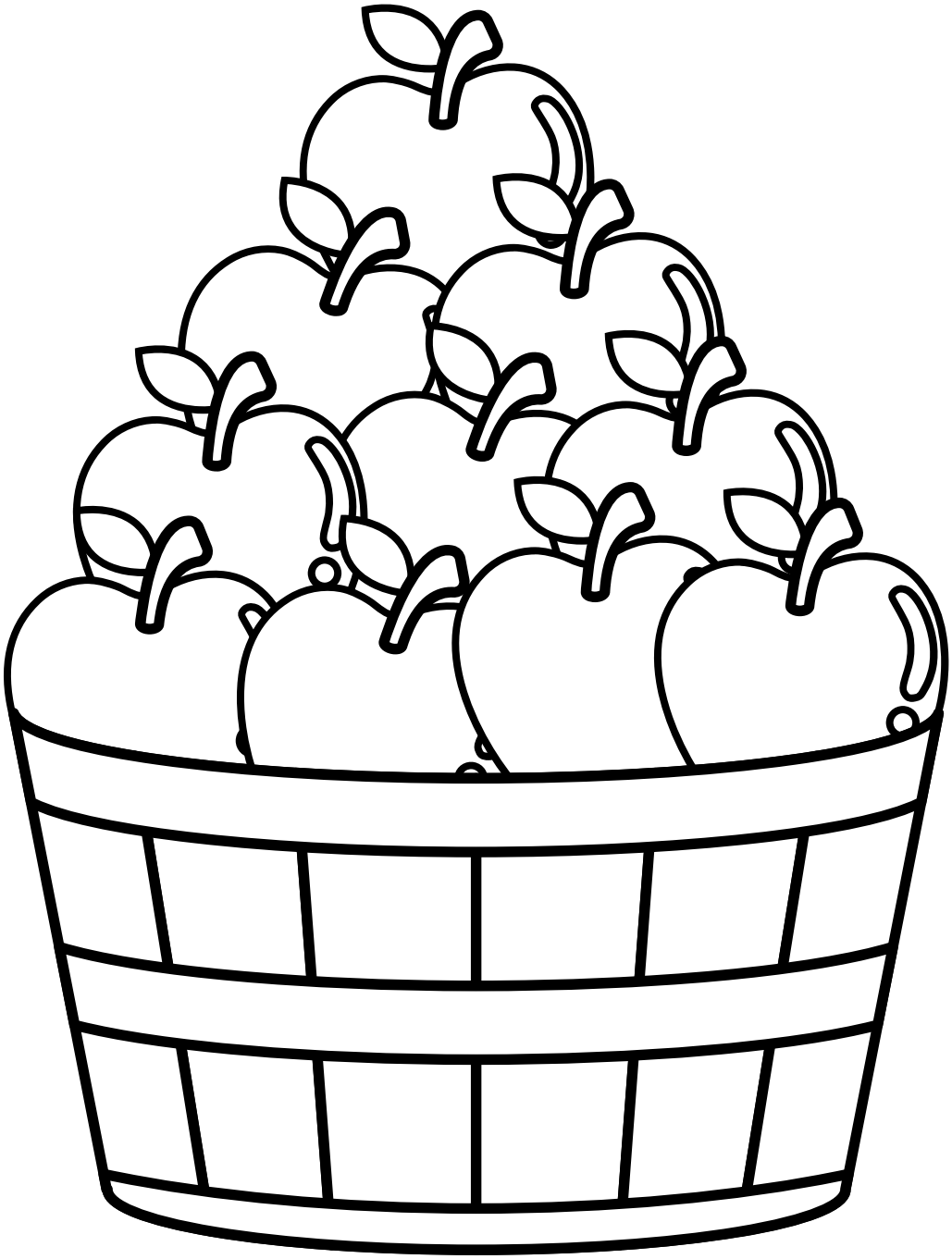

Siga las instrucciones a continuación:

Escoge 2 manzanas y coloréalas de rojo.

Escoge 1 manzana y coloréala de amarillo.

Escoge 7 manzanas y coloréalas de verde.

Recogiendo Manzanas

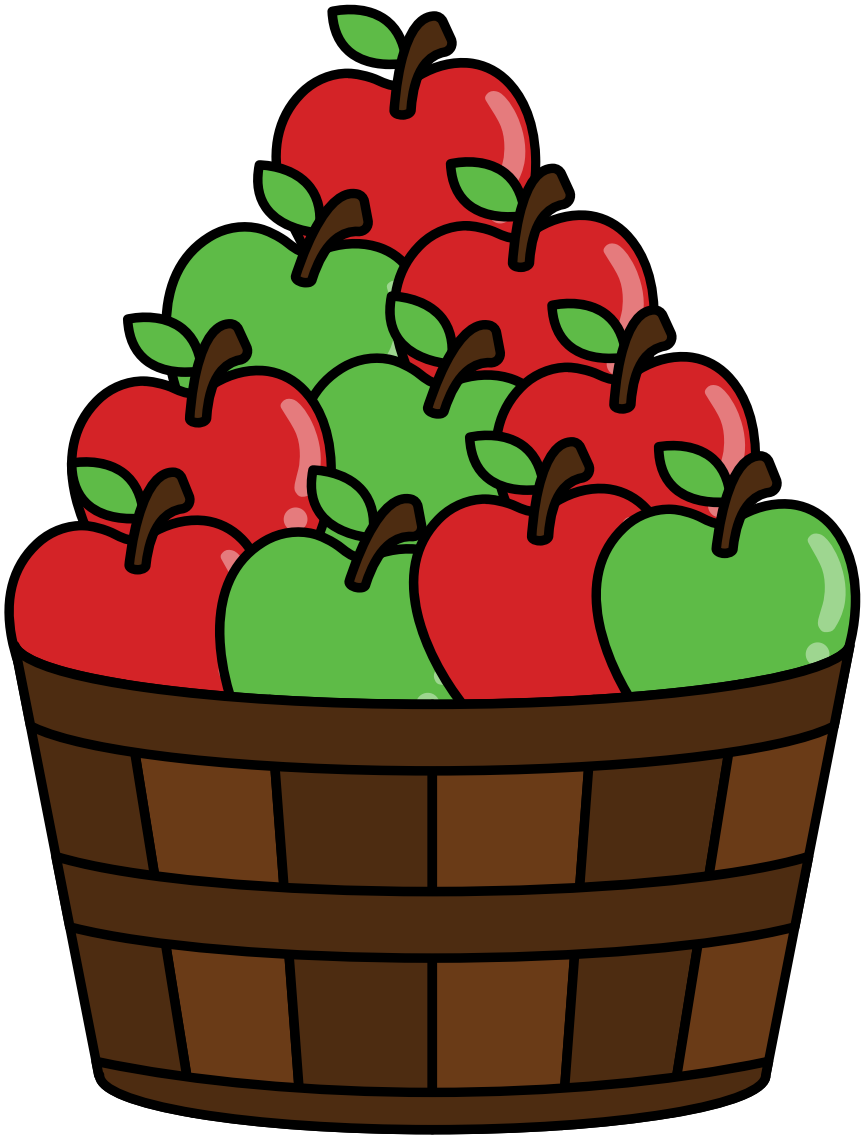

Responda las siguientes preguntas

1. ¿Cuántas manzanas son verdes? _____
2. ¿Cuántas manzanas son rojas? _____
3. ¿Cuántas manzanas en total? _____
4. ¿Cuántas manzanas rojas más hay que manzanas verdes? _____

Colorear por número

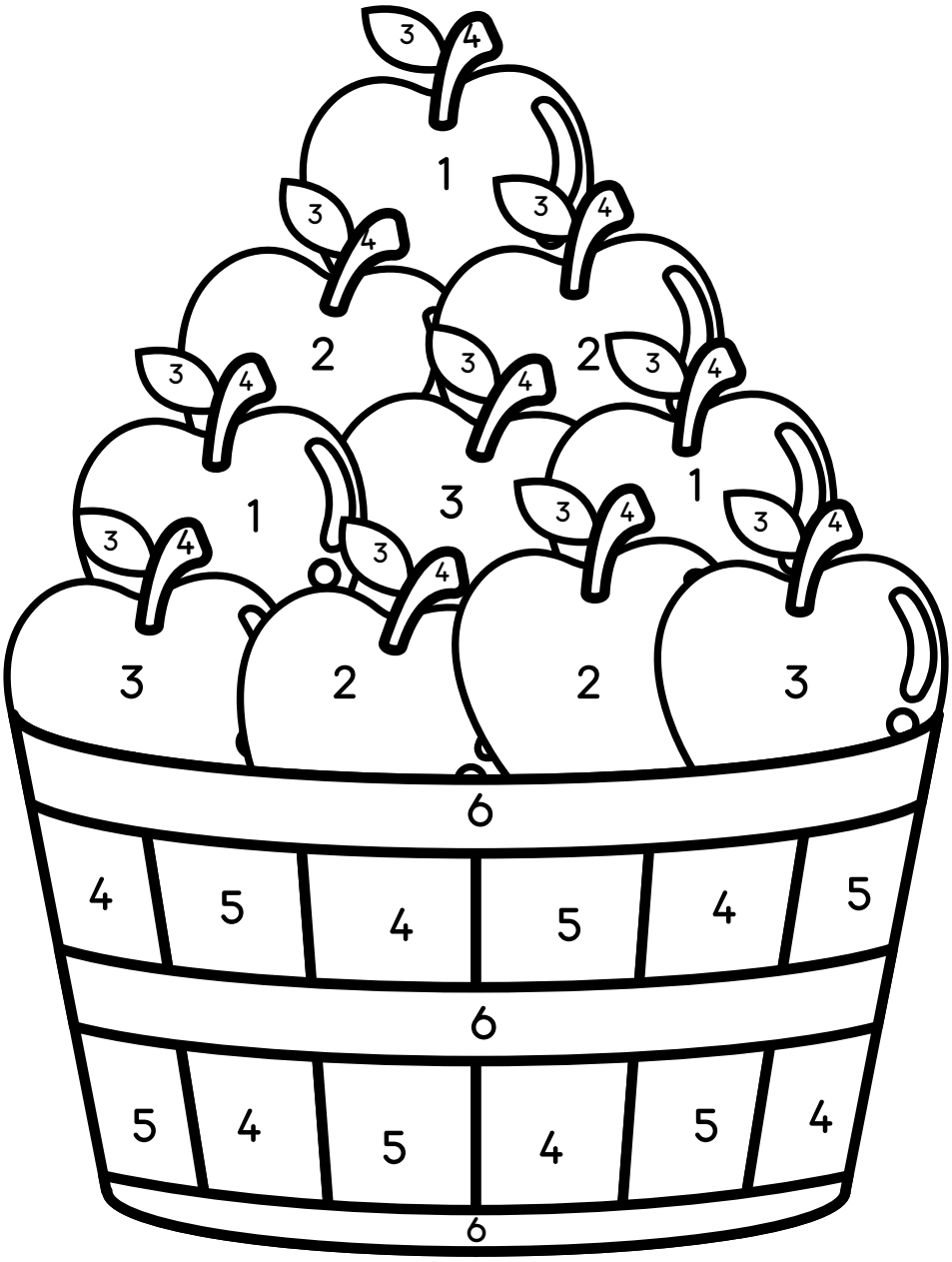

Colorea cada parte de la imagen con el color al lado de cada número.

1	3	5
2	4	6

https://materialeseducativos.net/